4　形づくり

きほんのたしかめ

いろいろな形を 作りましょう。

1

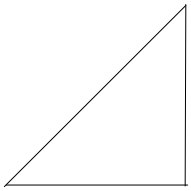

の いろいたを ３まい つかった 形に ○を つけましょう。

①

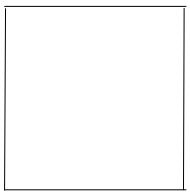

②

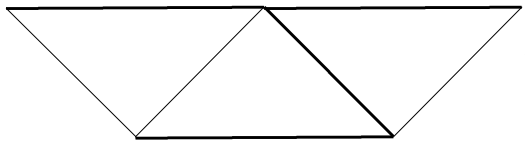

③

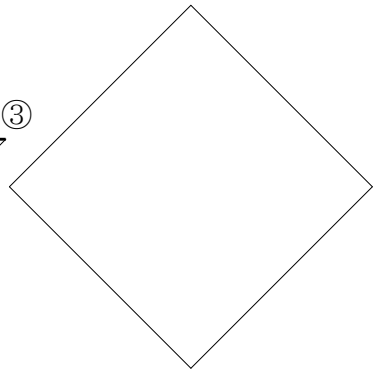

(　　)　　(　　)　　(　　)

2　・と・を まっすぐな 線で つないで　いろいろな 形を つくりましょう。

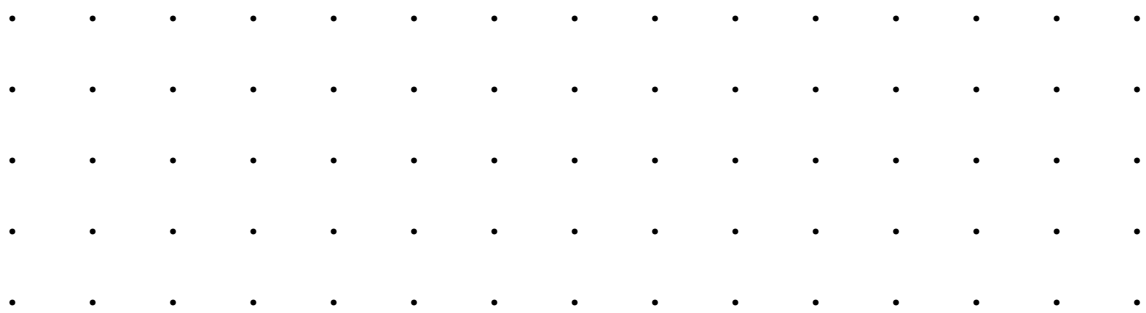

さんかくをいろいろ合わせると 大きなさんかくができたり いろいろな形ができる。

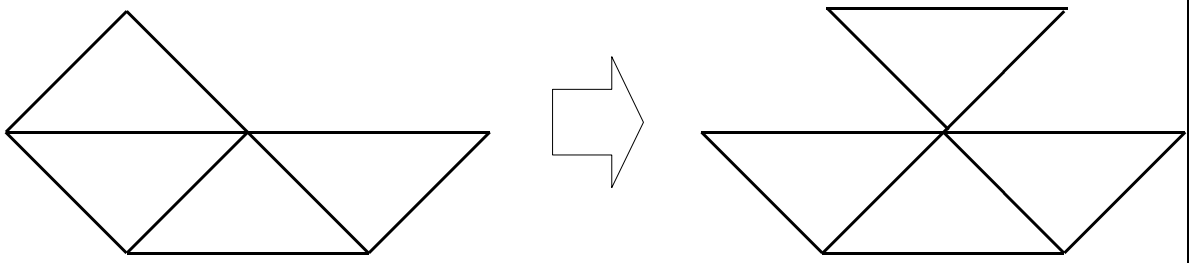

ステップ　1

2　つぎの形は 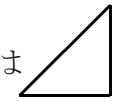 が なんまいで できるでしょう。

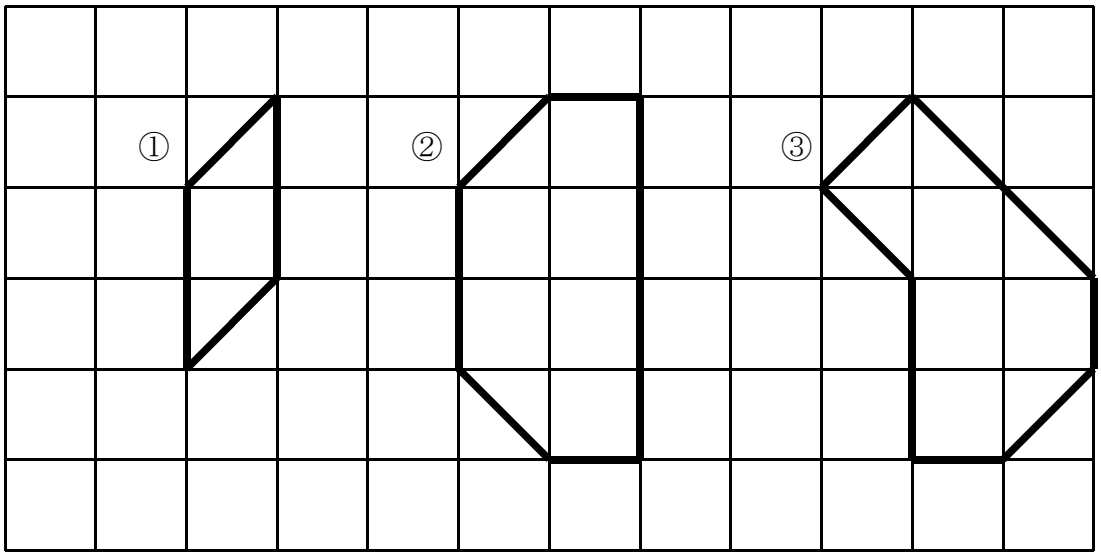

① ＿＿＿＿ まい　② ＿＿＿＿ まい　③ ＿＿＿＿ まい

3　・と・を まっすぐな せん で つないで つぎの 形を つくりましょう。

①

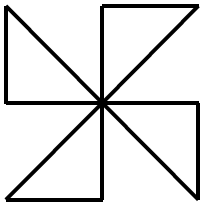

②

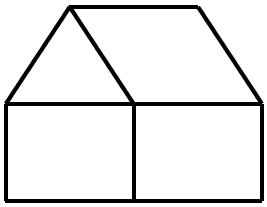

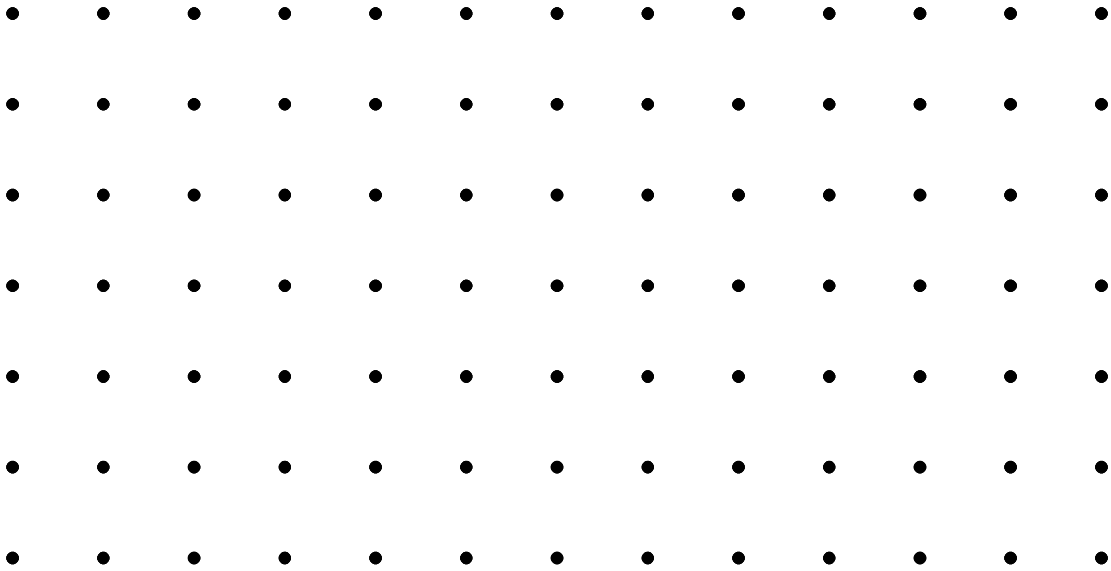

ステップ　2

4 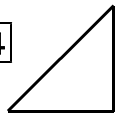 の いろいたを つかって いろいろな 形を つくりました。

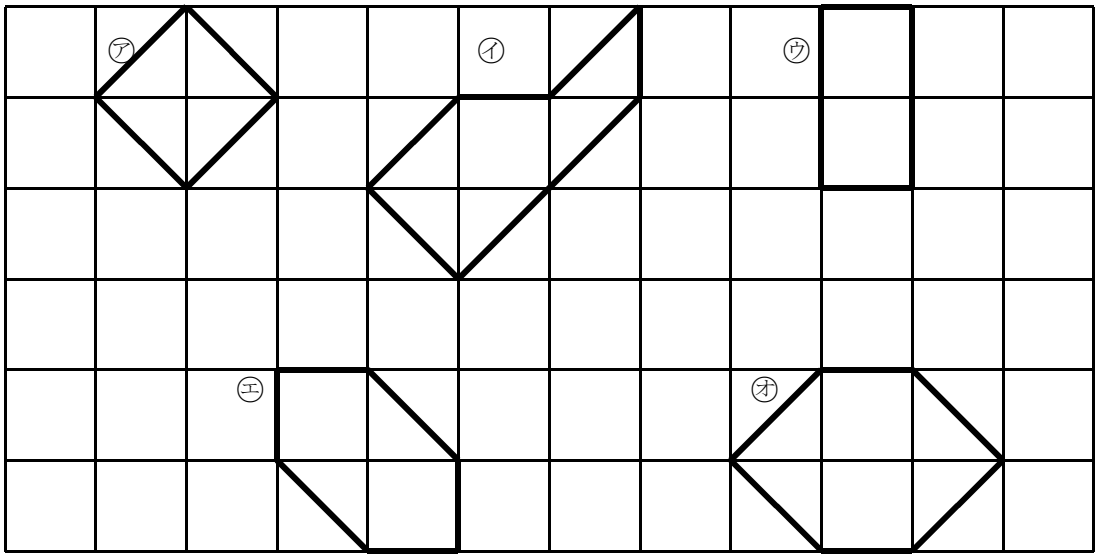

①　６まいで できて いるのは どの 形ですか。

②　いろいたが いちばん おおいのは どの 形ですか。

③　㋐を ２まい うごかして できる 形は どれですか。

答えのページ

きほんのたしかめ

いろいろな形を 作りましょう。

1

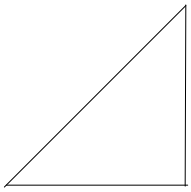

の いろいたを ３まい つかった 形に ○を つけましょう。

①

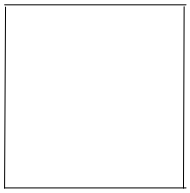

②

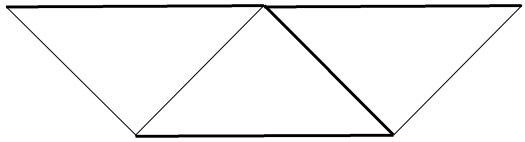

③

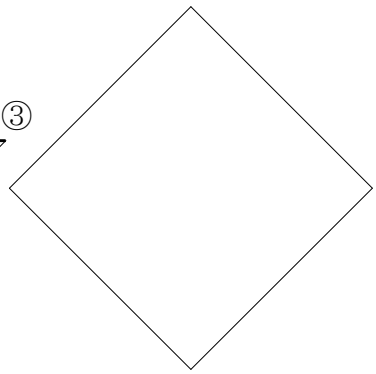

（　　）　　（　○　）　　（　　）

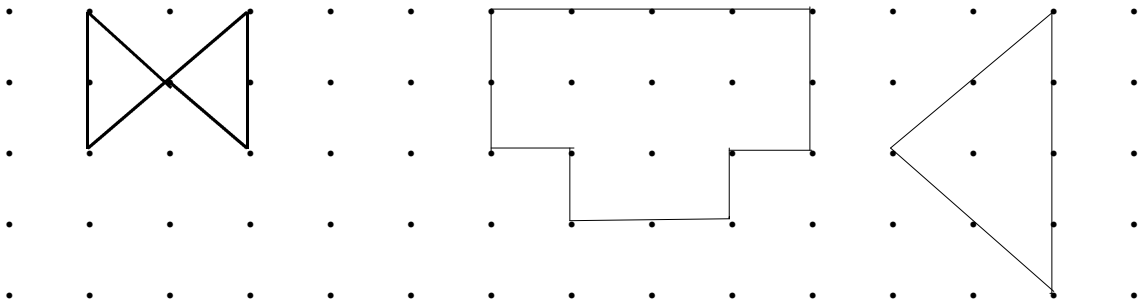

2 ・と・を まっすぐな 線で つないで いろいろな 形を つくりましょう。

など

ステップ　1

2　つぎの形は 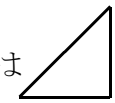 が なんまいで できるでしょう。

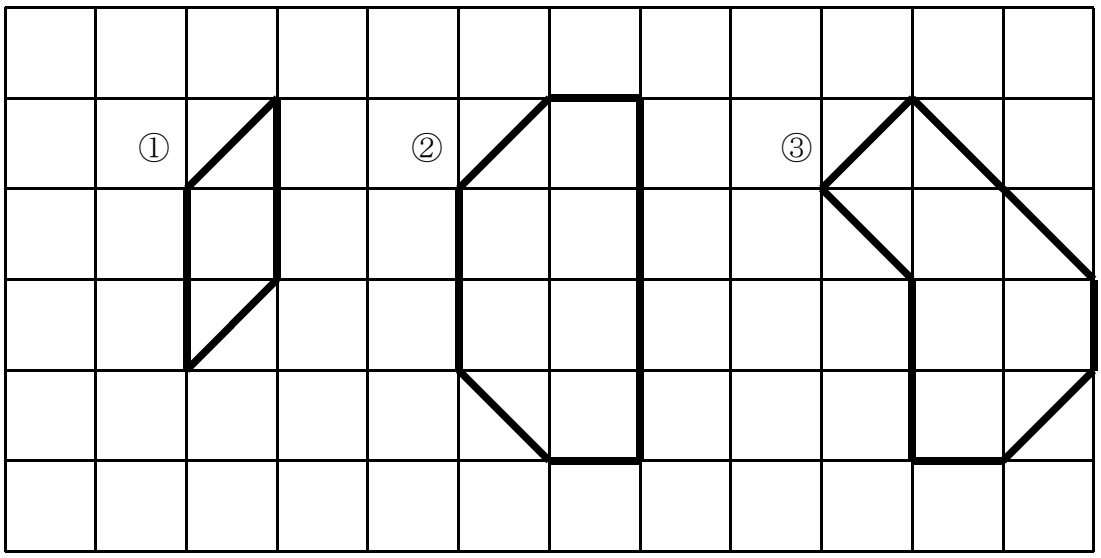

① 4 まい　② １４ まい　③ １３ まい

3　・と・を まっすぐな せん で つないで つぎの 形を つくりましょう。

①

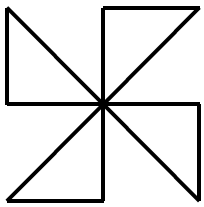

②

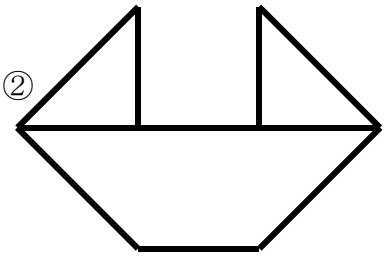

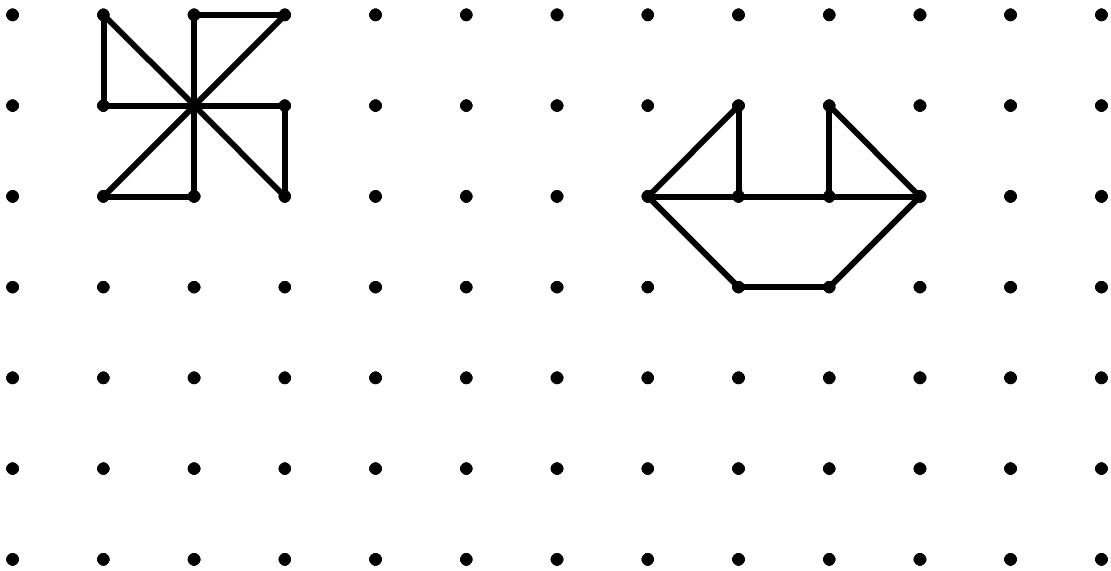

ステップ　2

4 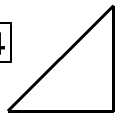 の いろいたを つかって いろいろな 形を つくりました。

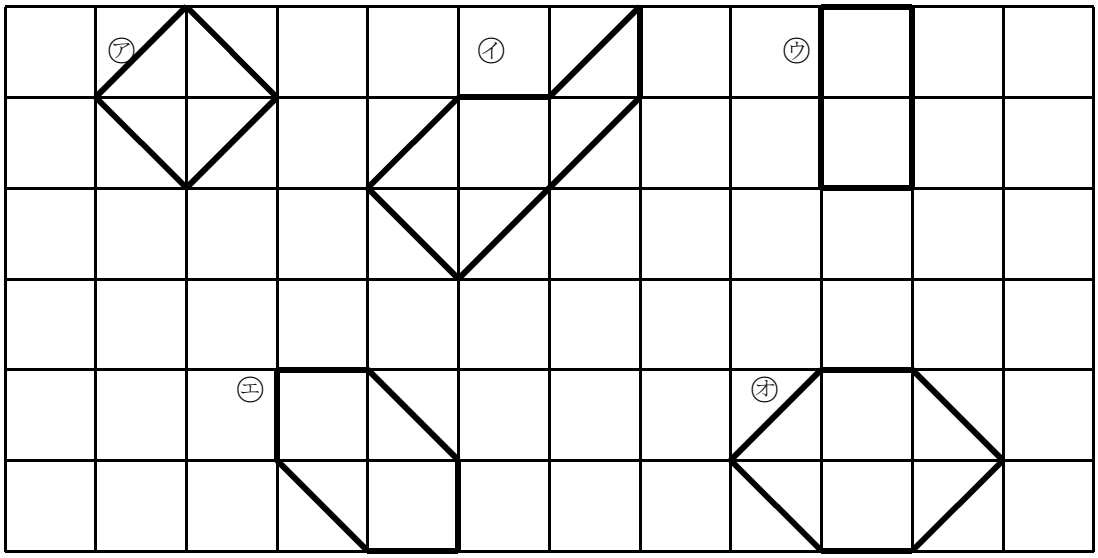

①　６まいで できて いるのは どの 形ですか。

㋓

②　いろいたが いちばん おおいのは どの 形ですか。

㋔

③　㋐を ２まい うごかして できる 形は どれですか。

㋒