１８　かたちづくり

きほんのたしかめ

いろいろな　かたちを つくりましょう。

1

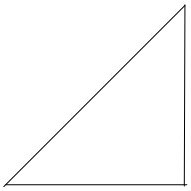

の いろいたを ３まい つかった かたちに ○を つけましょう。

①

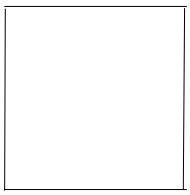

②

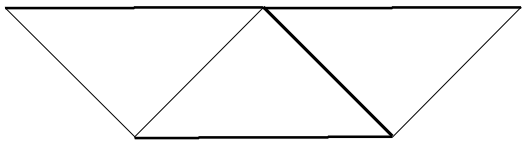

③

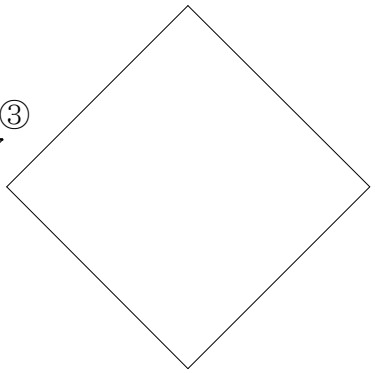

(　　)　　(　　)　　(　　)

2　・と・を まっすぐな せんで つないで　いろいろな かたちを つくりましょう。

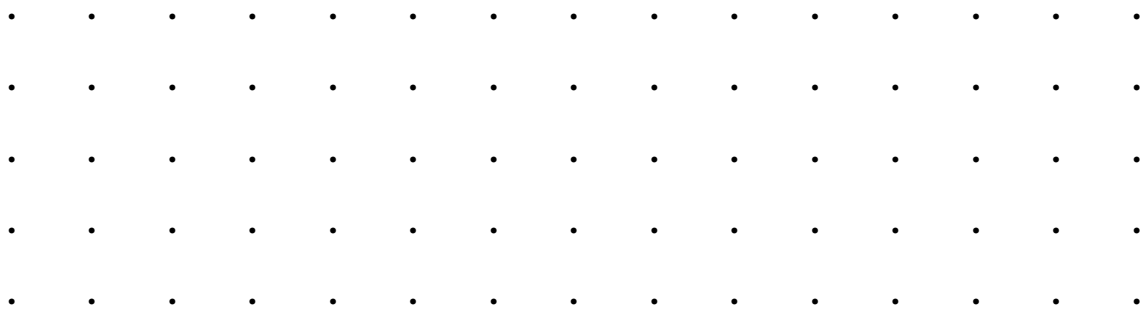

あの　いろいたを　どのように　うごかしたか　いいましょう。

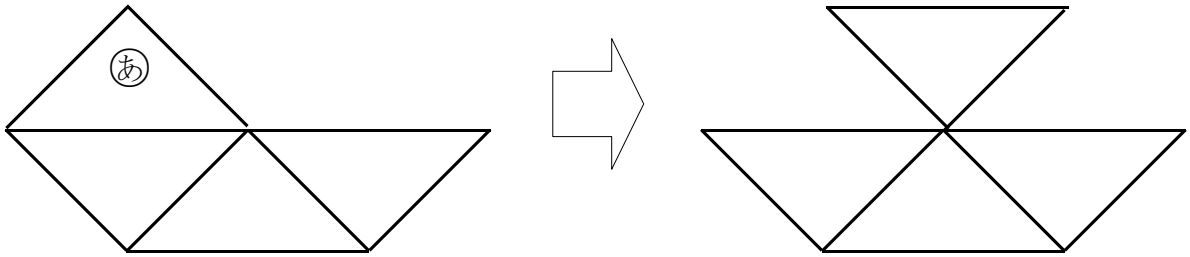

ステップ　1

2　つぎのかたちは 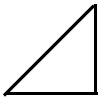 が なんまいで できるでしょう。

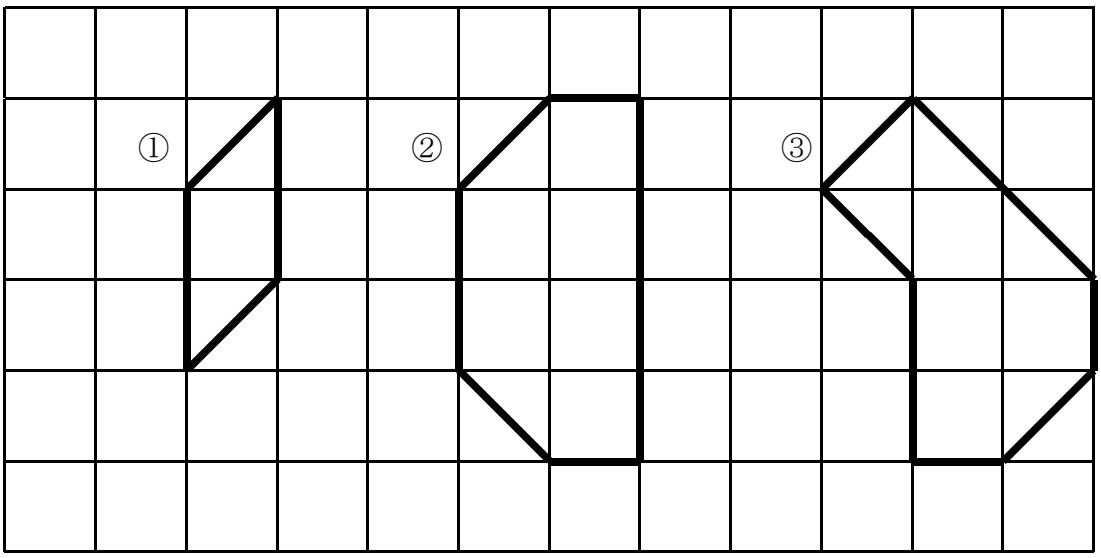

① 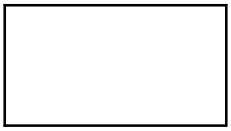 まい

② 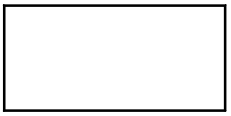 まい

③ 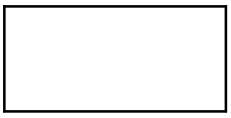 まい

3　かぞえぼうを　つかって つぎの かたちを つくりましょう。

①

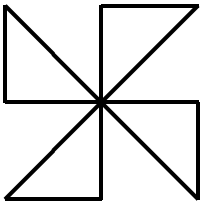

②

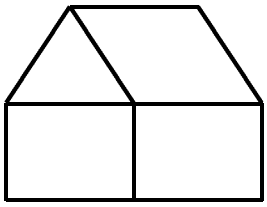

ステップ　2

4 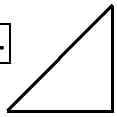 の いろいたを つかって いろいろな かたちを つくりました。

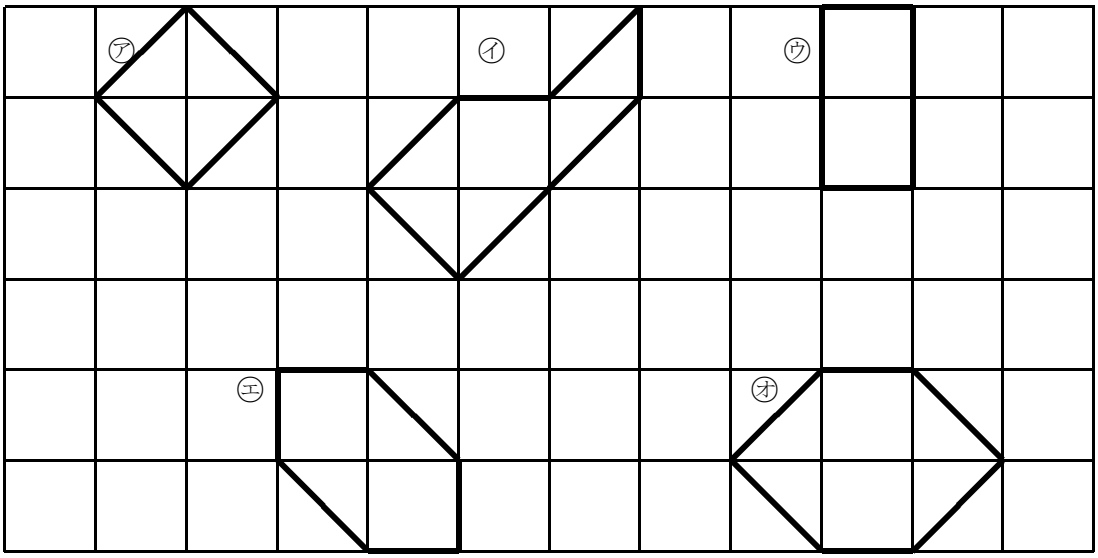

①　６まいで できて いるのは どの かたちですか。

②　いろいたが いちばん おおいのは どの かたちですか。

③　㋐を ２まい うごかして できる かたちは どれですか。

こたえのページ

きほんのたしかめ

いろいろなかたちを つくりましょう。

1

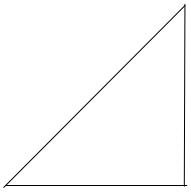

の いろいたを ３まい つかった かたちに ○を つけましょう。

①

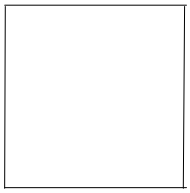

②

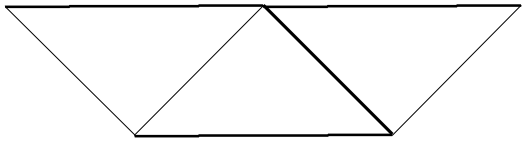

③

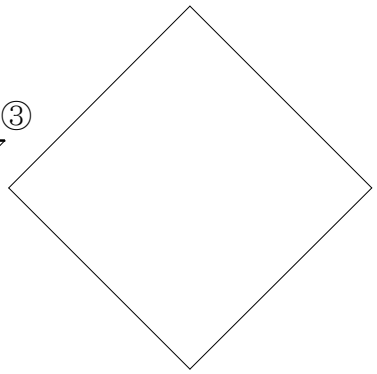

（　　）　　（　○　）　　（　　）

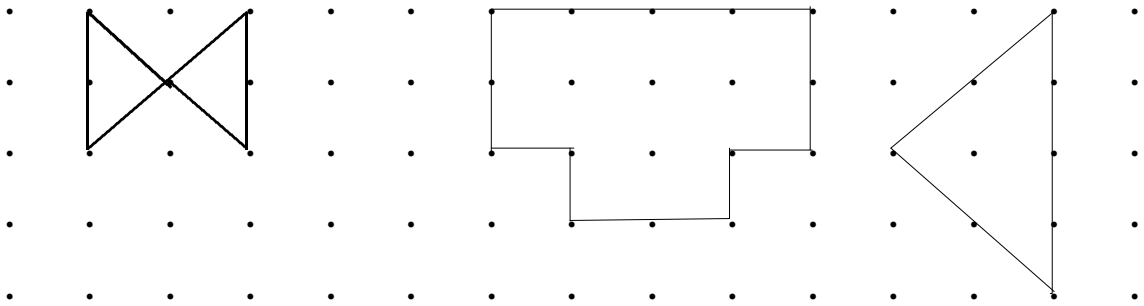

2　・と・を まっすぐな せんで つないで　いろいろな かたちを つくりましょう。

など

ステップ　1

2　つぎのかたちは 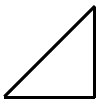 が なんまいで できるでしょう。

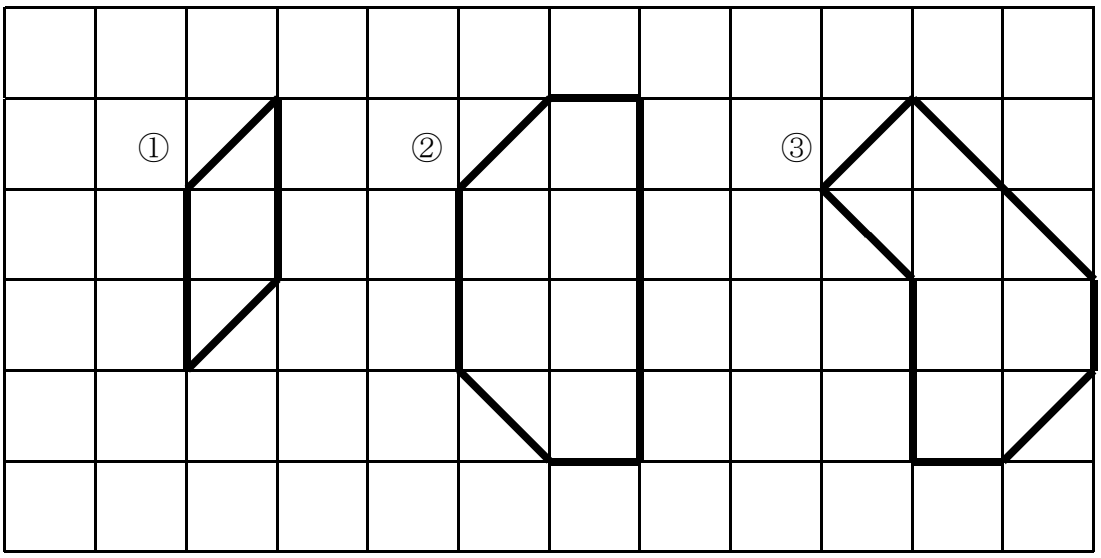

① 4 まい　② １４ まい　③ １３ まい

3　略

ステップ　2

4 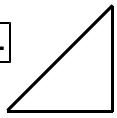 の いろいたを つかって いろいろな かたちを つくりました。

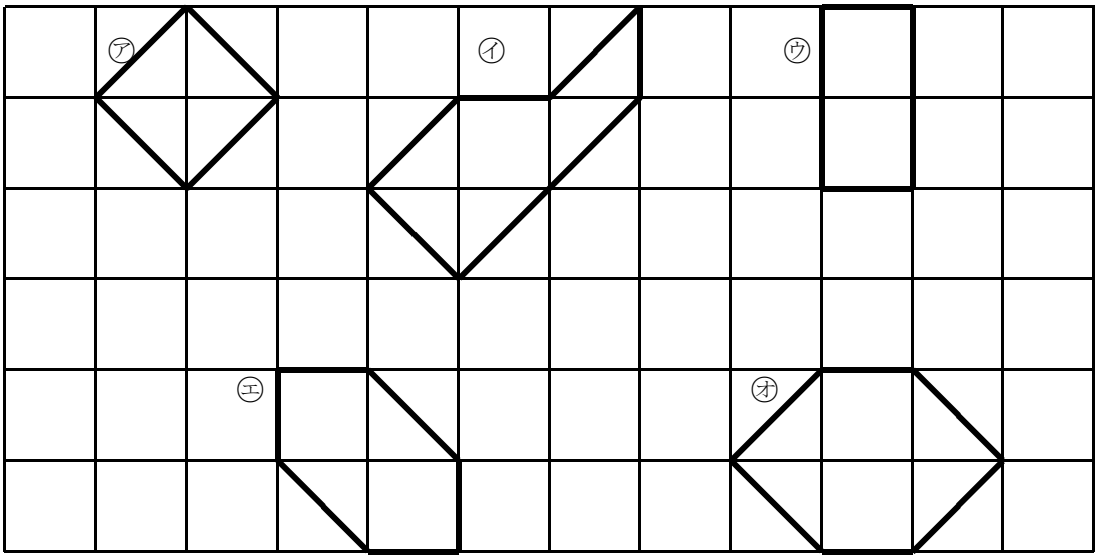

①　６まいで できて いるのは どの かたちですか。

㋓

②　いろいたが いちばん おおいのは どの かたちですか。

㋔

③　㋐を ２まい うごかして できる かたちは どれですか。

㋒